

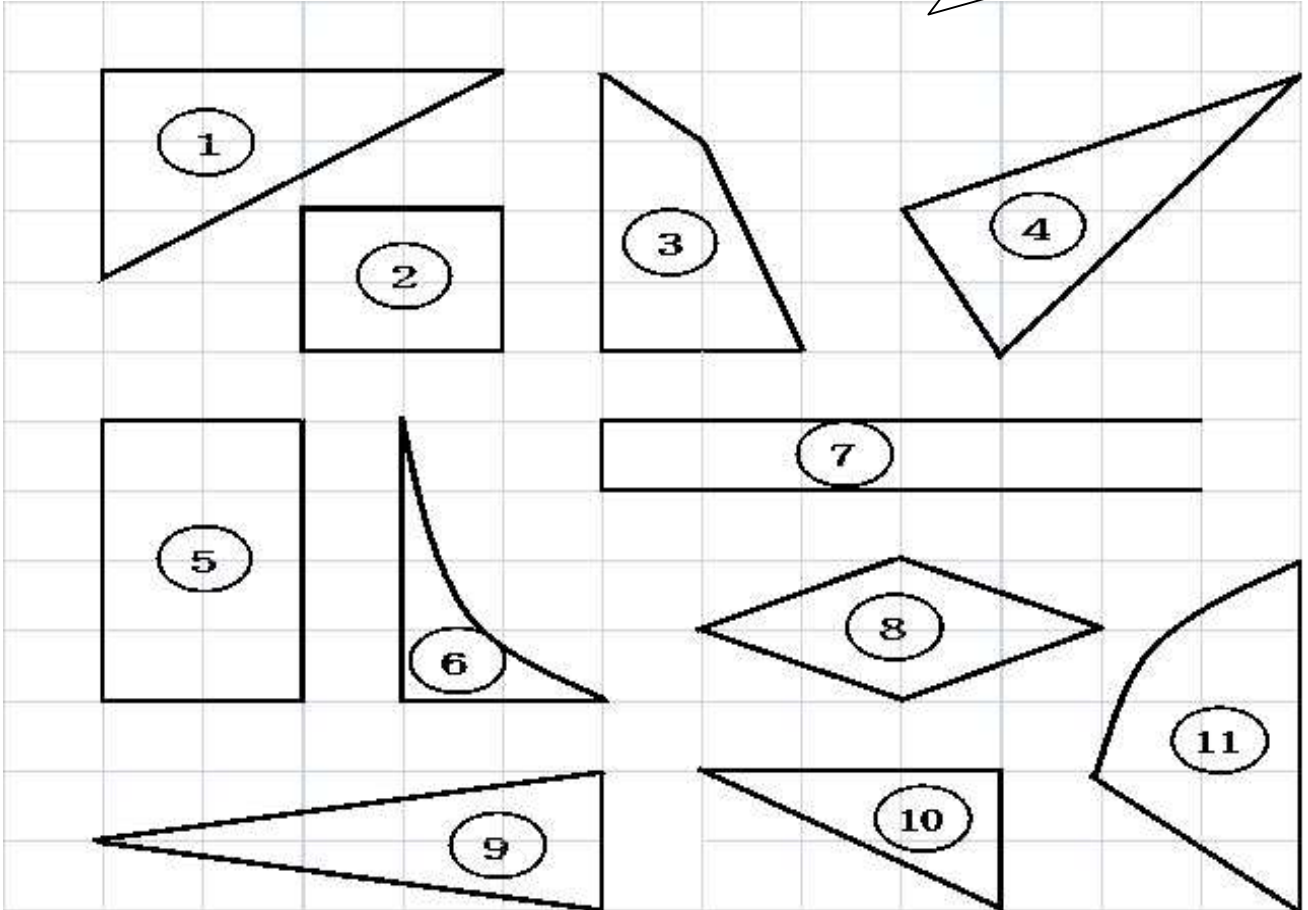
年 組 番 名前

きょうざい

教材 9 - (2) 三角形と四角形

(1) 三角形や四角形を見つけましょう。

三角形や四角形のまわりの直線を辺、かどの点をちょう点といいます。



【答え】

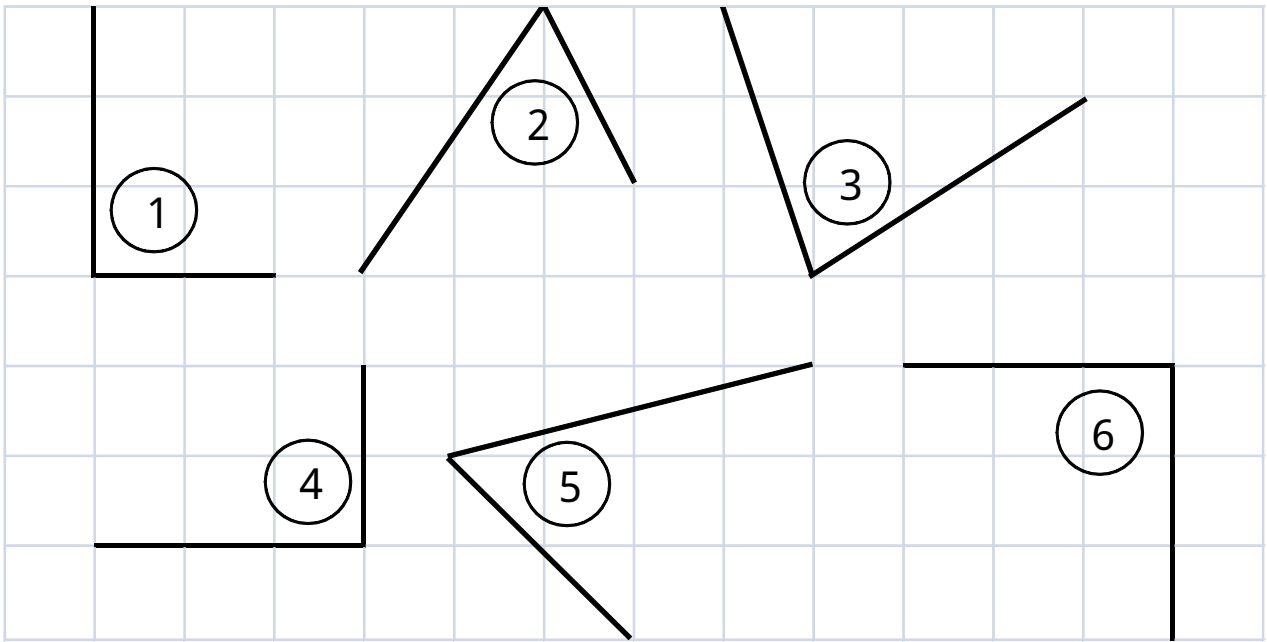
三角形

3本の直線がかこまれた形を三角形といいます。

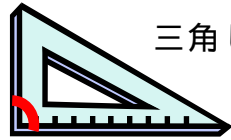
四角形

4本の直線がかこまれた形を四角形といいます。

(2) 直角はどれですか。



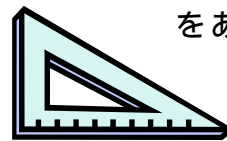
【答え】



三角じょうぎのかどは直角になっています。

直角


(3) 身の回りのもので、直角のあるものを見つけましょう。



をあてて

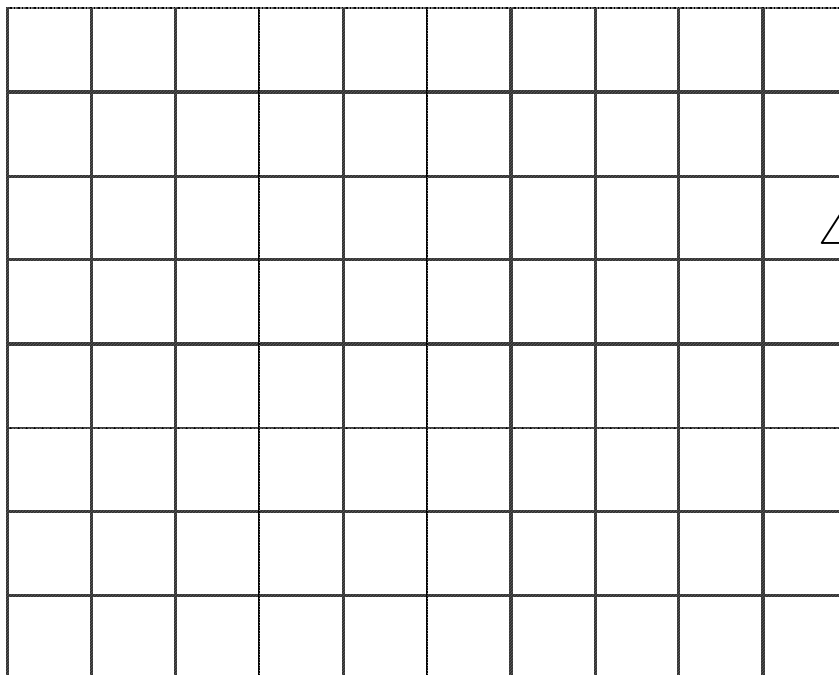
見つけよう。

( 4 ) 1つのへんの長さが6 cmの正方形をかきましょう。



4つのかどが  
みんな直角で、  
4つの辺の長さ  
がみんな同じ  
四角形を正方形  
といいます。

( 5 ) 直角三角形を書きましょう。



直角のかどが  
ある三角形を  
直角三角形と  
いいます。