年　組　名前

教材5－(１)解答　小数の表し方と計算(たし算・ ひき算)

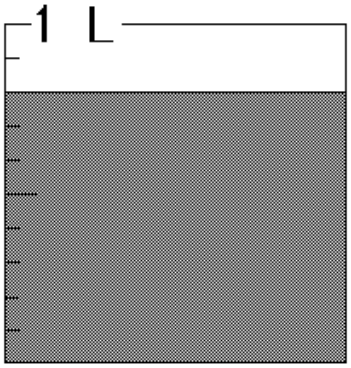

(例)水のかさは，何Lですか。

0．1Lが，8こ分で 0．8 L

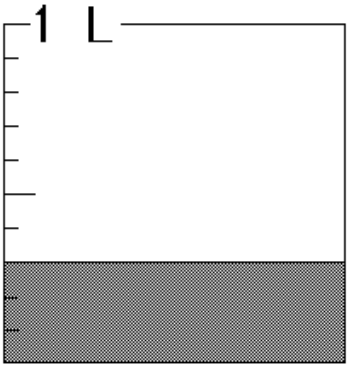

0．1Lが，3こ分で 0．3 L

(1) 次の水のかさは，何Lですか。

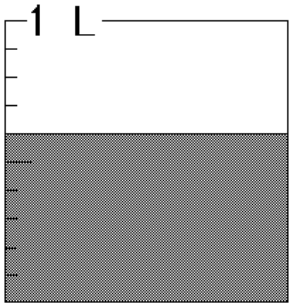

0．6 L

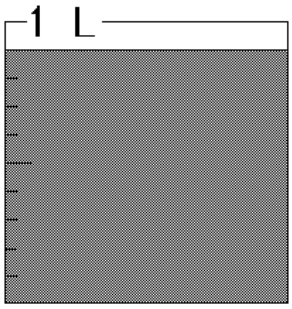

0．9 L

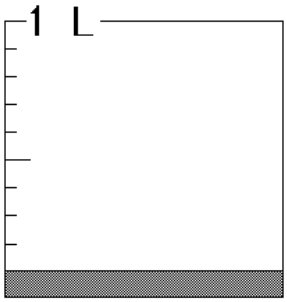

0．1 L

(2) 合わせて水のかさは，何Lですか。

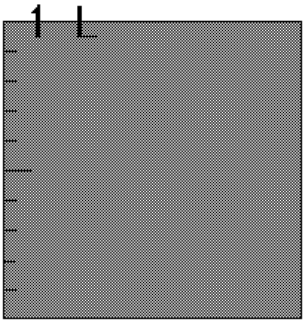

と

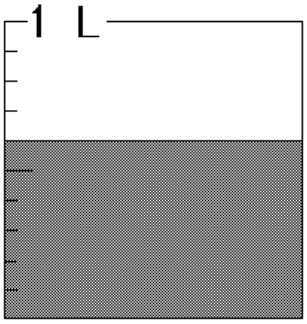

で，1．6 L